Pythagoras Parallelogramm α < 90°

Hinsichtlich der Bildung des pythagoreischen Lehrsatzes entscheidet der Winkel _____ Es gibt zwei Möglichkeiten: _____

Alle folgenden Berechnungen beziehen sich auf den Sachverhalt α < 90°

Hilfsgröße m:

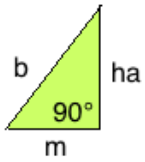

→ m² = _____

Um aus dem Parallelogramm _____ Dreiecke zu erhalten, müssen wir zuerst die Hilfsgröße "m" ermitteln.

Die Hilfsgröße "m" wird ermittelt, indem wir vom Parallelogramm ein Teildreieck, welches mit der _____ gebildet wird abspalten.

Rechtwinkliges Dreieck Diagonale "e" und "f":

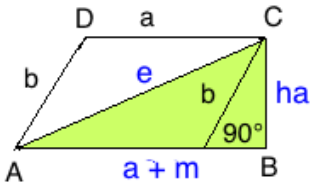

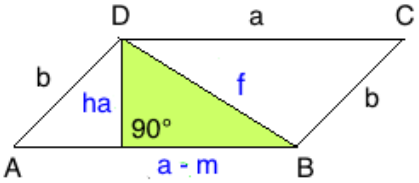

Wir erhalten ein rechtwinkliges Dreieck für die Diagonale "e", indem wir die Seite a um die Hilfsgröße "m" _____

Wir erhalten ein rechtwinkliges Dreieck für die Diagonale "f", indem wir die Seite a um die Hilfsgröße "m" _____

Satz des Pythagoras:

Diagonale "e"

Grundformel: e² = _____

Praktische Anwendung:

e = _____

h_a = _____

a + m = _____

Diagonale "f":

Grundformel: f² = _____

Praktische Anwendung:

f = _____

h_a = _____

a - m = _____

 ©www.mein-lernen.at